NOM : …….

Je calcule l'aire des polygones.

Nom de la figure (le plus précisément possible)	Formule	Figure (repasse en couleur les mesures que tu dois prendre)	Calcul (écris précisément ton calcul mais après tu peux utiliser une calculette)
		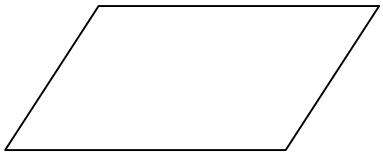	
		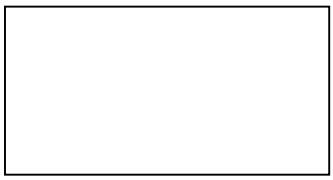	
		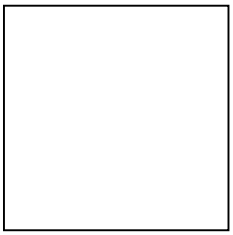	
		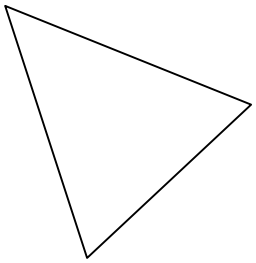	
		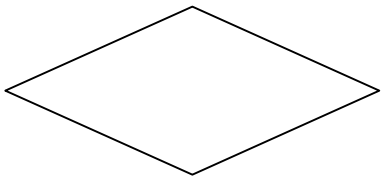	
		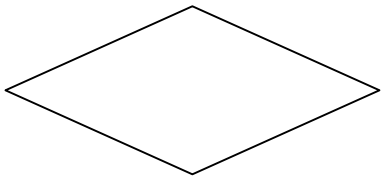	Une autre méthode

		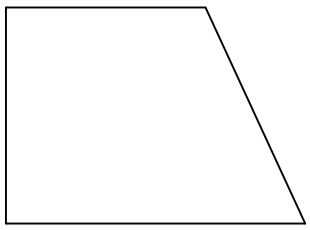	
		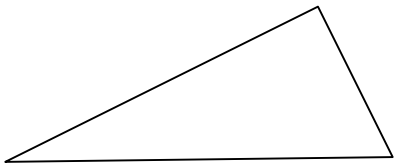	
		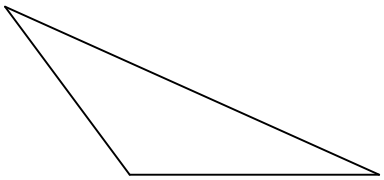	
		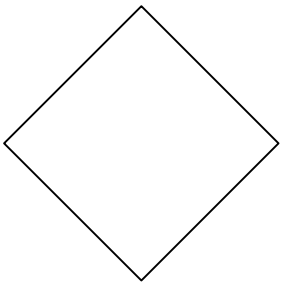	
		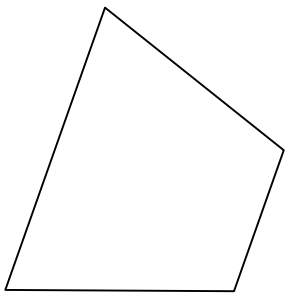	