NOM : …….

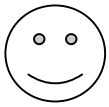

Je classe des polygones en fonction des angles.

1.

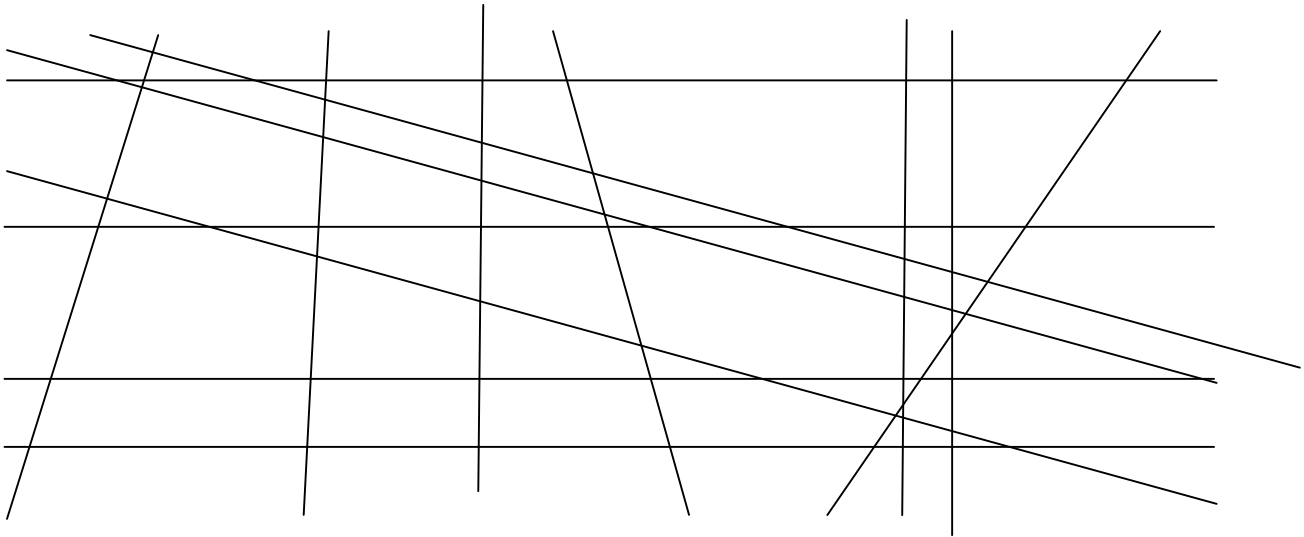

Colorie deux triangles
un polygone qui a au moins deux angles droits
un polygone qui a au moins un angle obtu
deux rectangles

2.

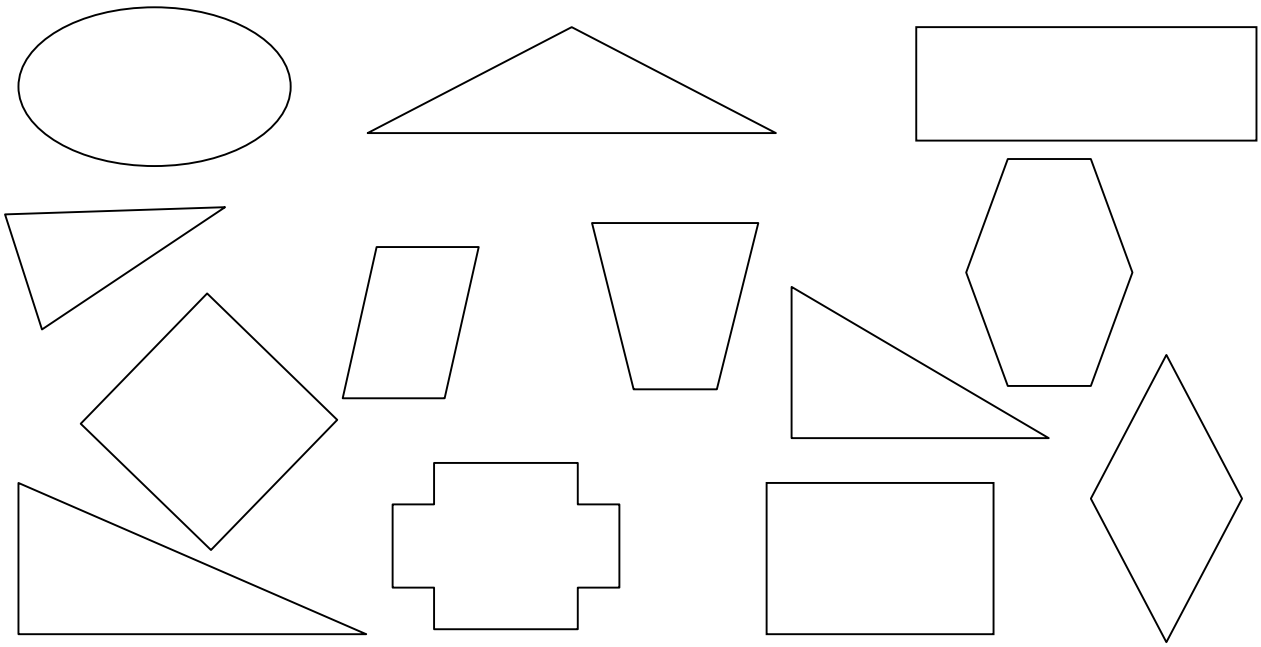

Découpe les figures de la feuille jointe et colle-les dans le tableau :

Figures qui ont 3 angles			Figures qui ont 4 angles	
Un angle droit	Un angle	Un angle	0 angle droit	des angles droits